Tijdsorganisatie

GANTT-kaart

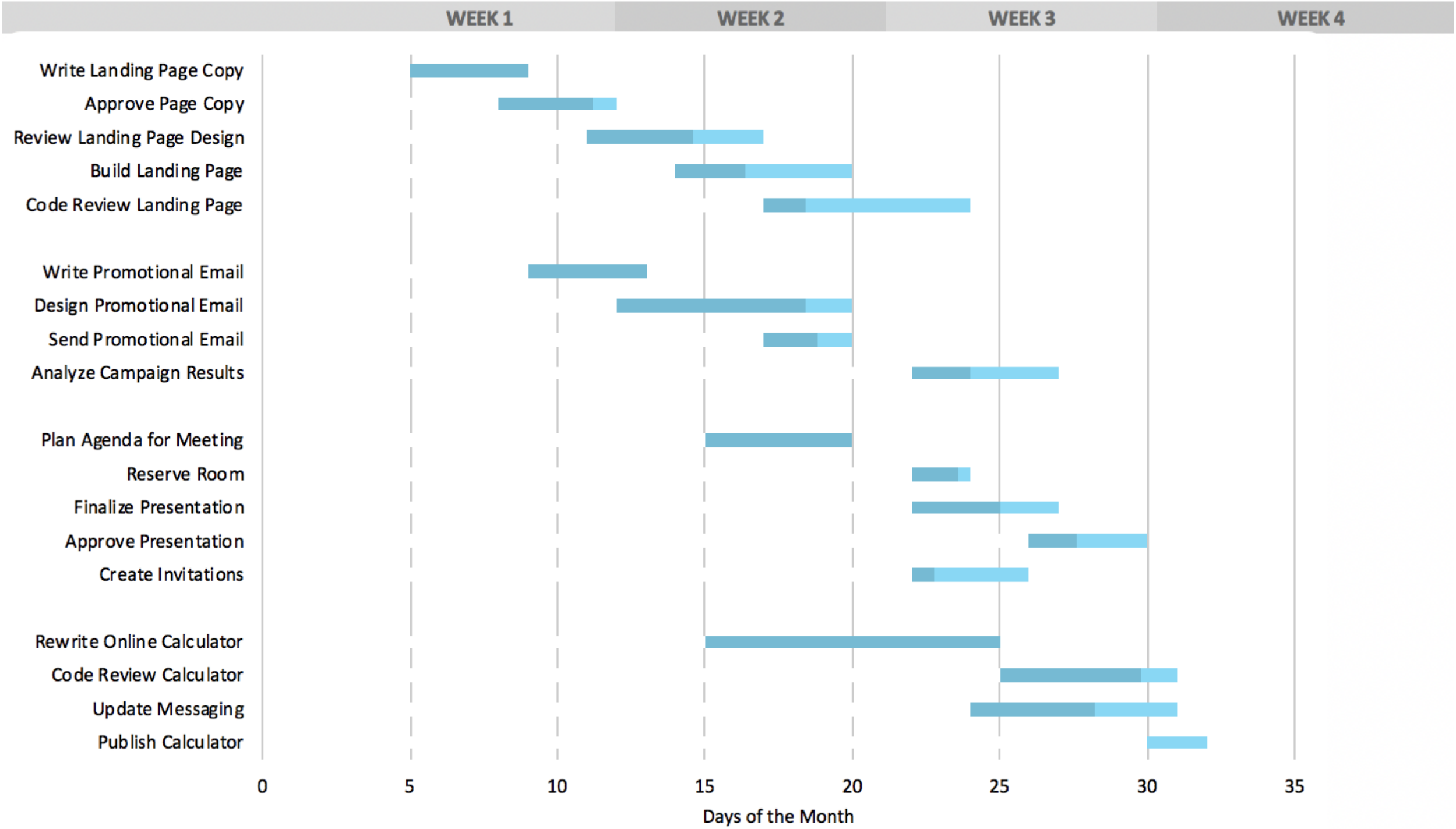
WEEK 1
WEEK 2
WEEK 3
WEEK 4
Write Landing Page Copy
Approve Page Copy
Review Landing Page Design
Build Landing Page
Code Review Landing Page
Write Promotional Email
Design Promotional Email
Send Promotional Email
Analyze Campaign Results
Plan Agenda for Meeting
Reserve Room
Finalize Presentation
Approve Presentation
Create Invitations
Rewrite Online Calculator
Code Review Calculator
Update Messaging
Publish Calculator
0
5
10
15
20
25
30
35
Days of the Month

PERT – CPM (in haar eenvoudigste vorm)
Methode van het kritieke pad
= organisatiemethode
= geeft antwoord op de vraag:
welke zijn die activiteiten die bepalend zijn voor de eindaflevertijd

Voorbeeld:
een bepaalde opdracht bestaat uit 6 activiteiten: A, B, C, D, E en F
Van ieder van deze activiteiten weten we 2 eigenschappen:

- hoelang duurt ze
- welke activiteiten gaan hier onmiddellijk aan vooraf
  of anders gezegd: welke activiteiten moet ten laatste afgewerkt zijn alvorens deze activiteit van start kan gaan.

A

B

C

D

E

F

	voorafgegaan door
A	---
B	A
C	B
D	B
E	C
F	D, E

	voorafgegaan door	duurt
A	---	3 dagen
B	A	2 dagen
C	B	3 dagen
D	B	6 dagen
E	C	1 dag
F	D, E	4 dagen

	voorafgegaan door	duurt
A	---	3 dagen
B	A	2 dagen
C	B	3 dagen
D	B	6 dagen
E	C	1 dag
F	D, E	4 dagen

STAP 1

Bepaal op basis van de tabel

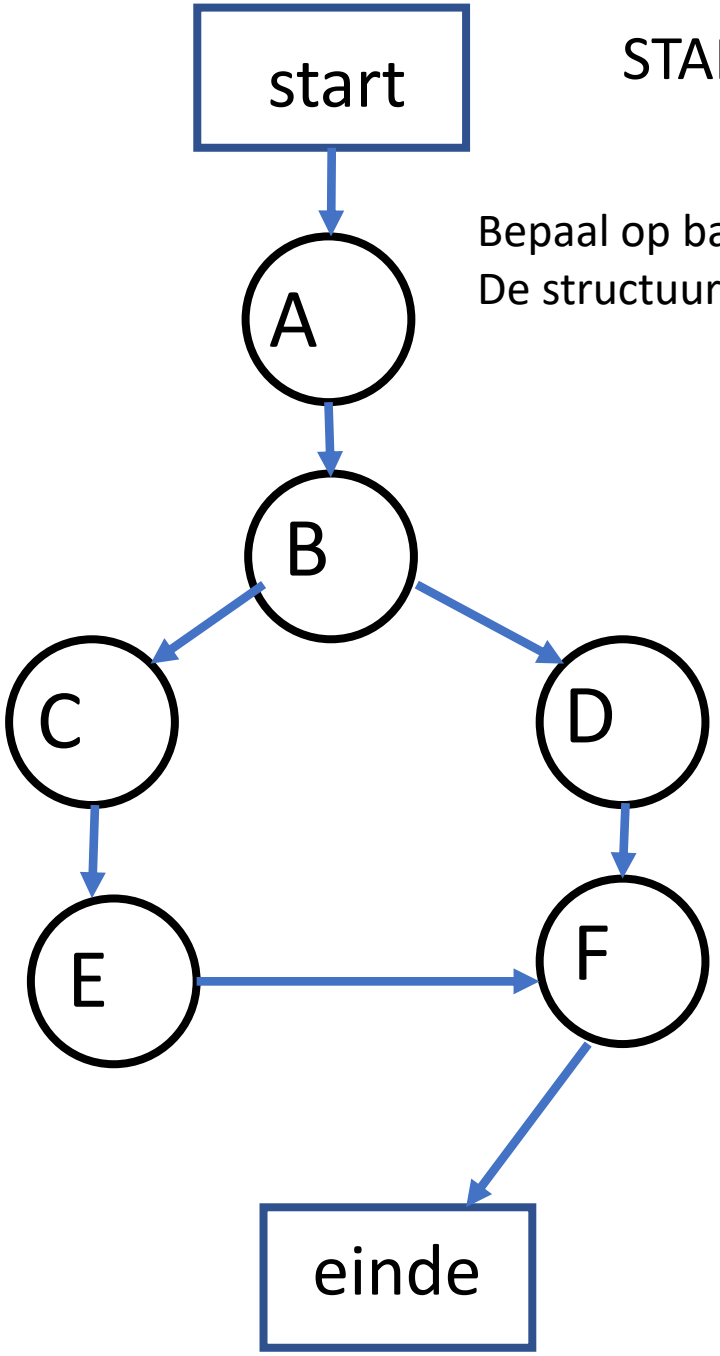

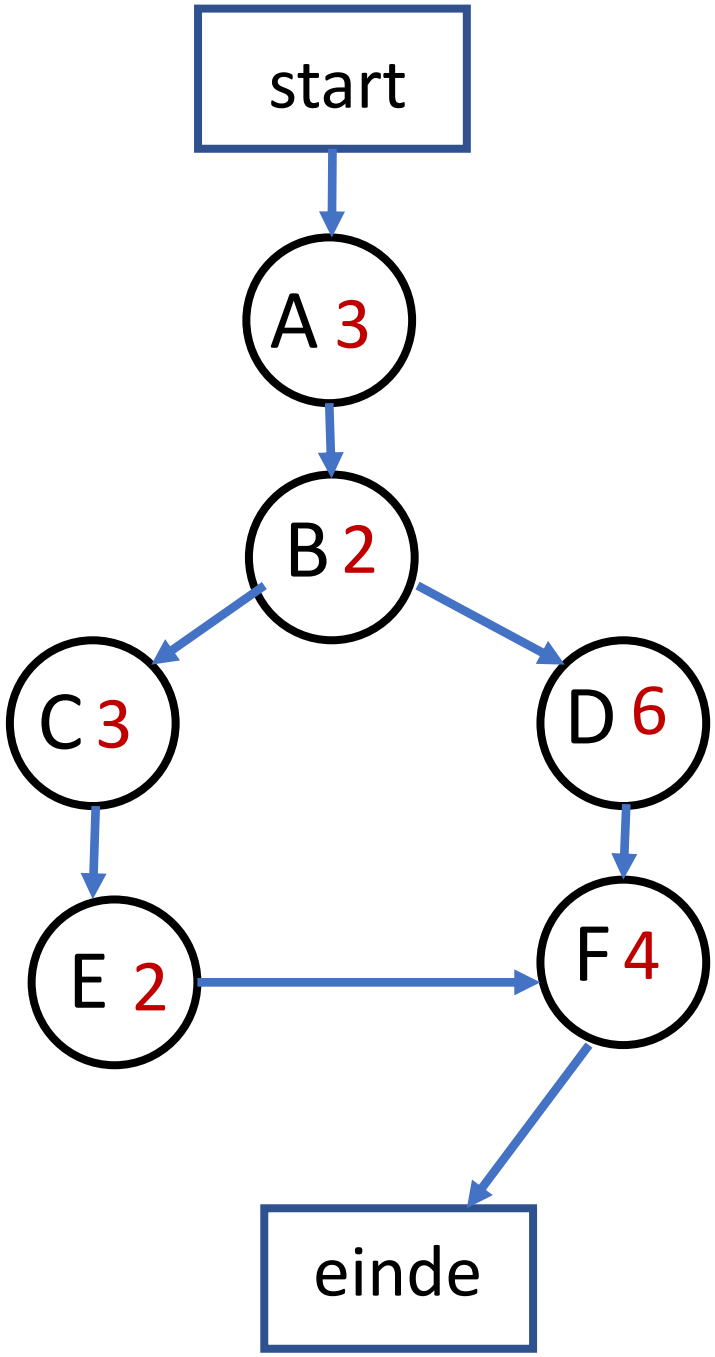

De structuur zoals hiernaast

STAP 2

Plaats de duurtijd

STAP 3

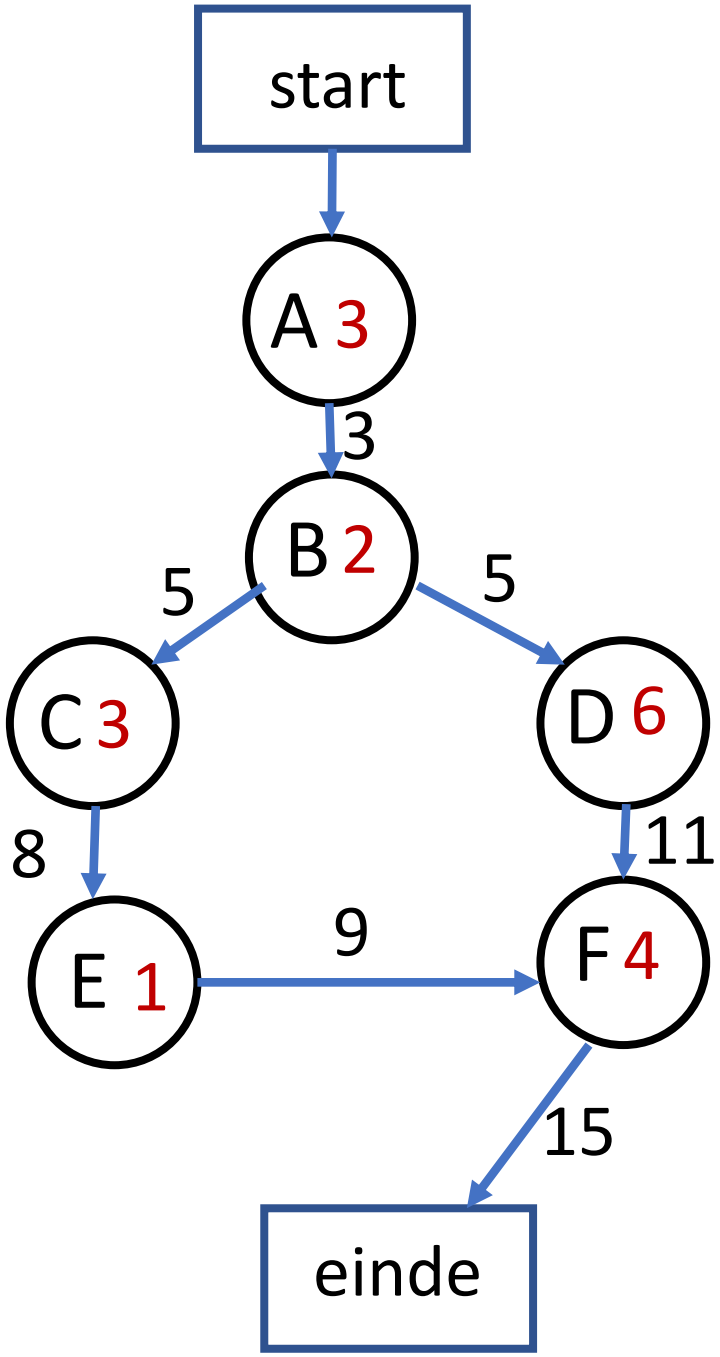

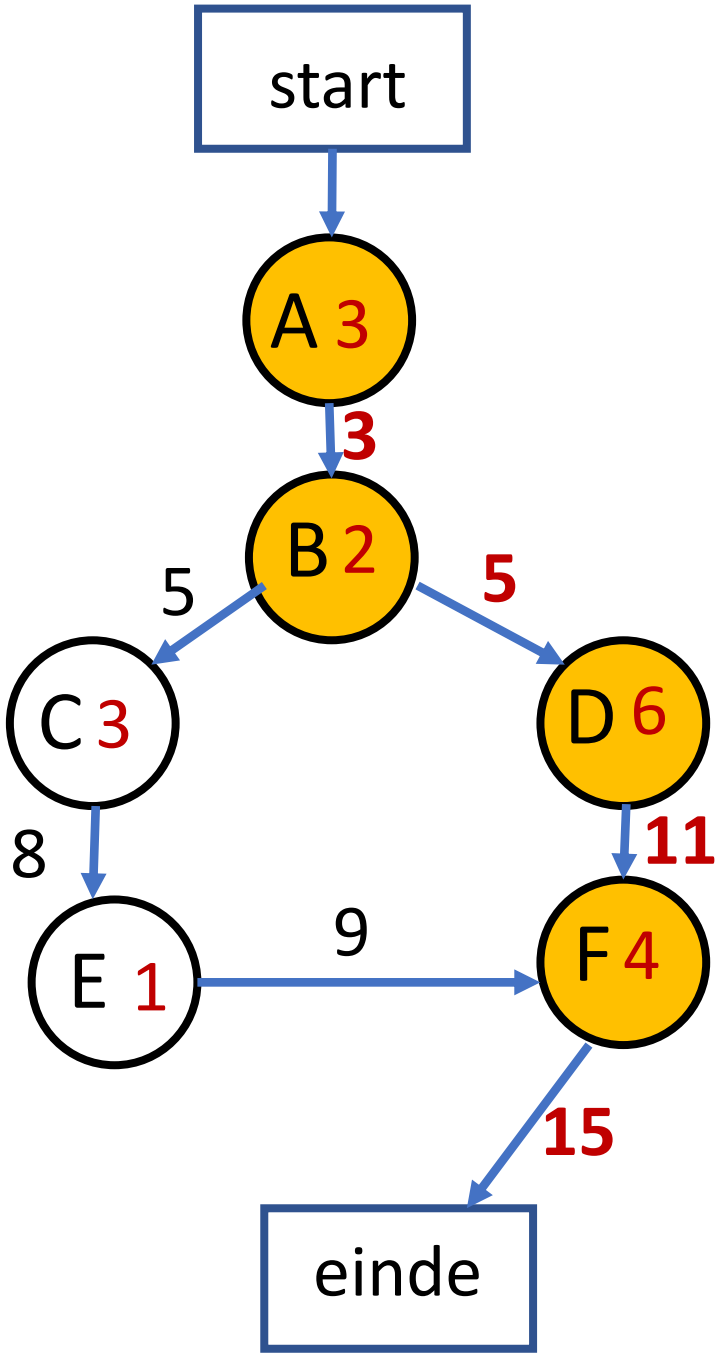

Maak de optelling

STAP 4

Bepaal het kritieke pad

Het project zal ten vroegste afgewerkt zijn na 15 dagen

Oefening baart kunst

Op dezelfde manier lossen we het volgende vraagstuk op

Activiteitenlijst van een bouwproject

Activiteit	Omschrijving	Geschatte Duurtijd
A	Uitgraven	4 weken
B	De fundering leggen	4 weken
C	Basismuur opstellen	10 weken
D	Plaatsen van het dak	6 weken
E	Loodgieterij buiten	4 weken
F	Loodgieterij binnen	5 weken
G	Buitenmuur + isolatie	7 weken
H	Schilderwerken buiten	9 weken
I	Electriciteit	7 weken
J	Plamuren	8 weken
K	Vloeren	4 weken
L	Schilderwerken binnen	5 weken
M	Buitenafwerking	2 weken
N	Binnenafwerking	6 weken

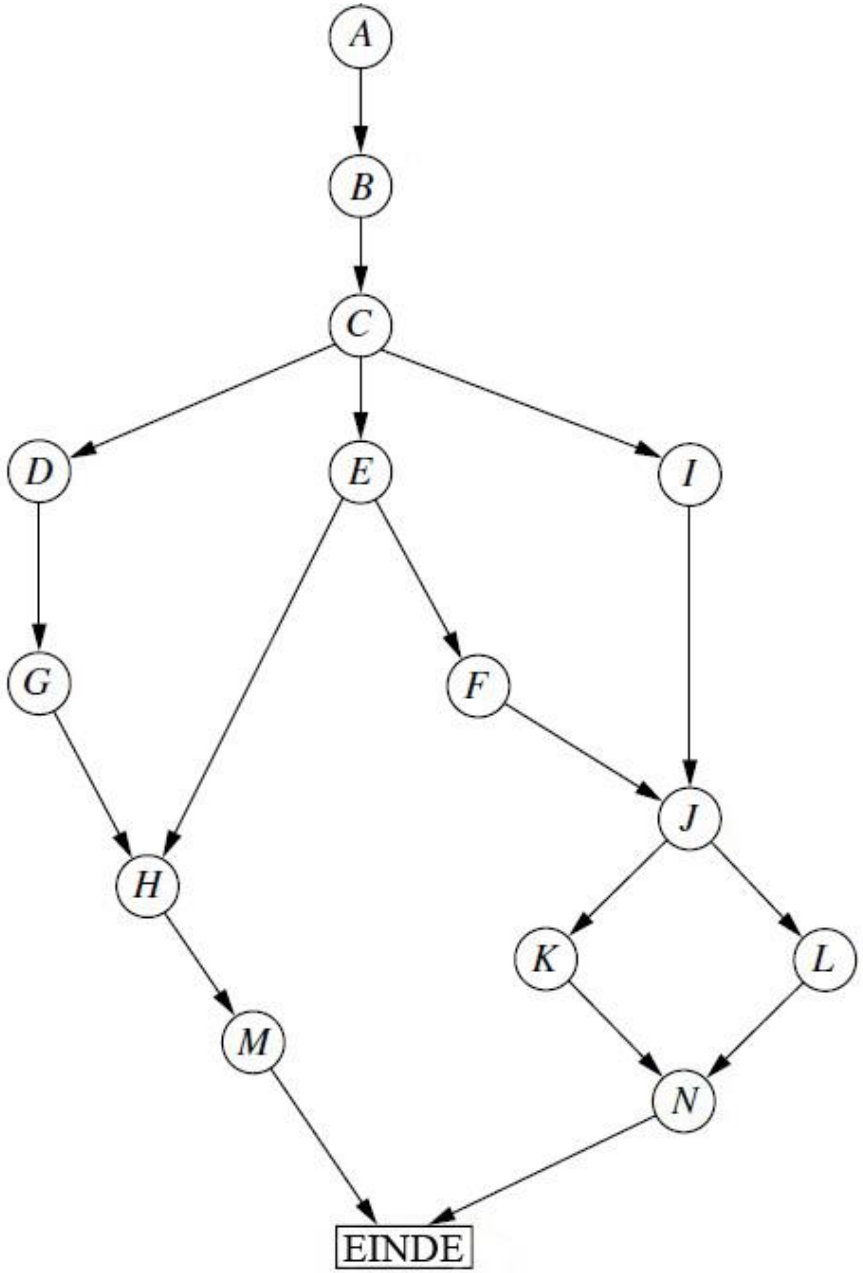

Activiteitenlijst van een bouwproject

Activiteit	Omschrijving	Onmiddellijke Voorgangers	Geschatte Duurtijd
A	Uitgraven	—	4 weken
B	De fundering leggen	A	4 weken
C	Basismuur opstellen	B	10 weken
D	Plaatsen van het dak	C	6 weken
E	Loodgieterij buiten	C	4 weken
F	Loodgieterij binnen	E	5 weken
G	Buitenmuur + isolatie	D	7 weken
H	Schilderwerken buiten	E, G	9 weken
I	Electriciteit	C	7 weken
J	Plamuren	F, I	8 weken
K	Vloeren	J	4 weken
L	Schilderwerken binnen	J	5 weken
M	Buitenafwerking	H	2 weken
N	Binnenafwerking	K, L	6 weken

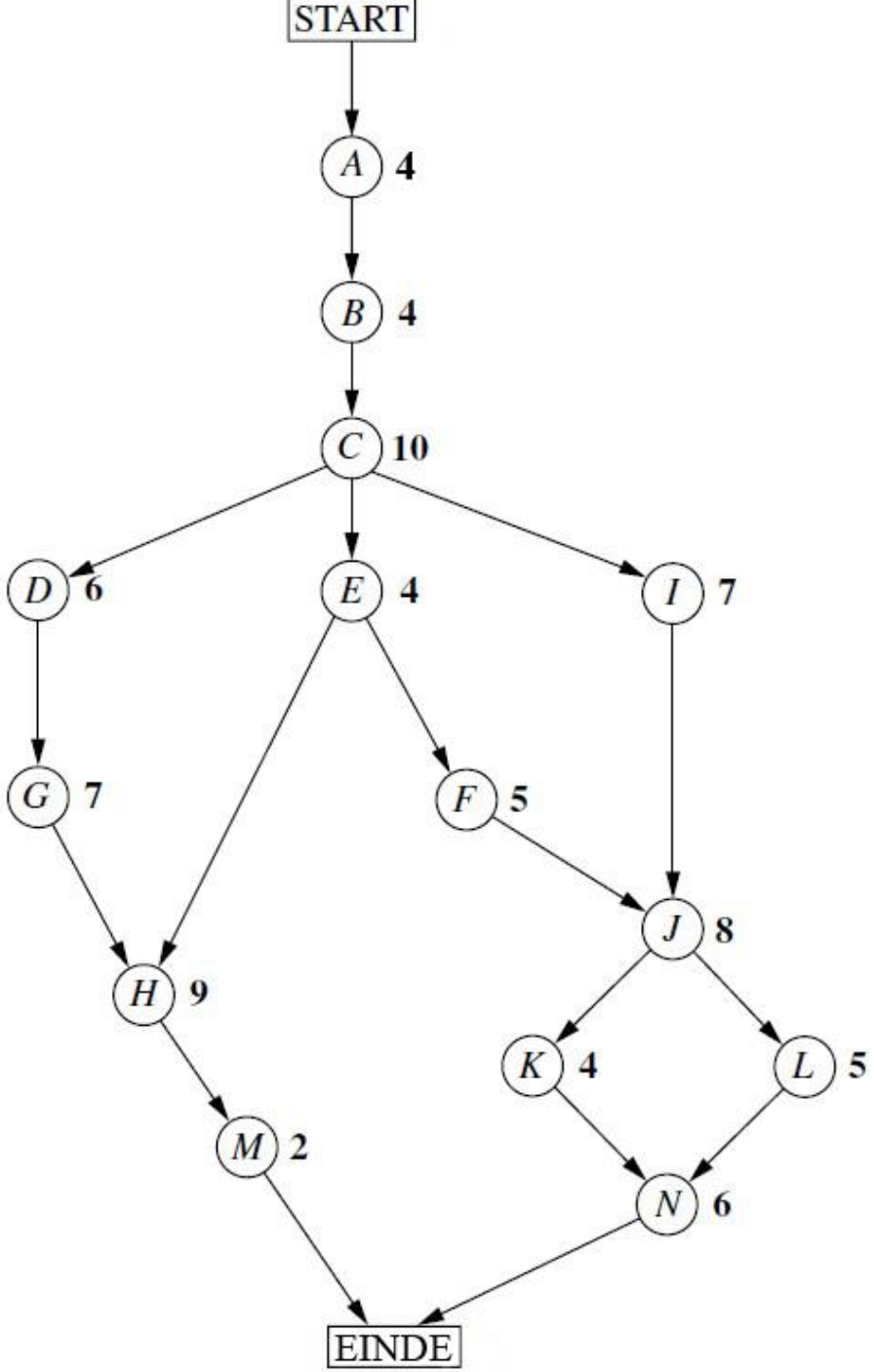

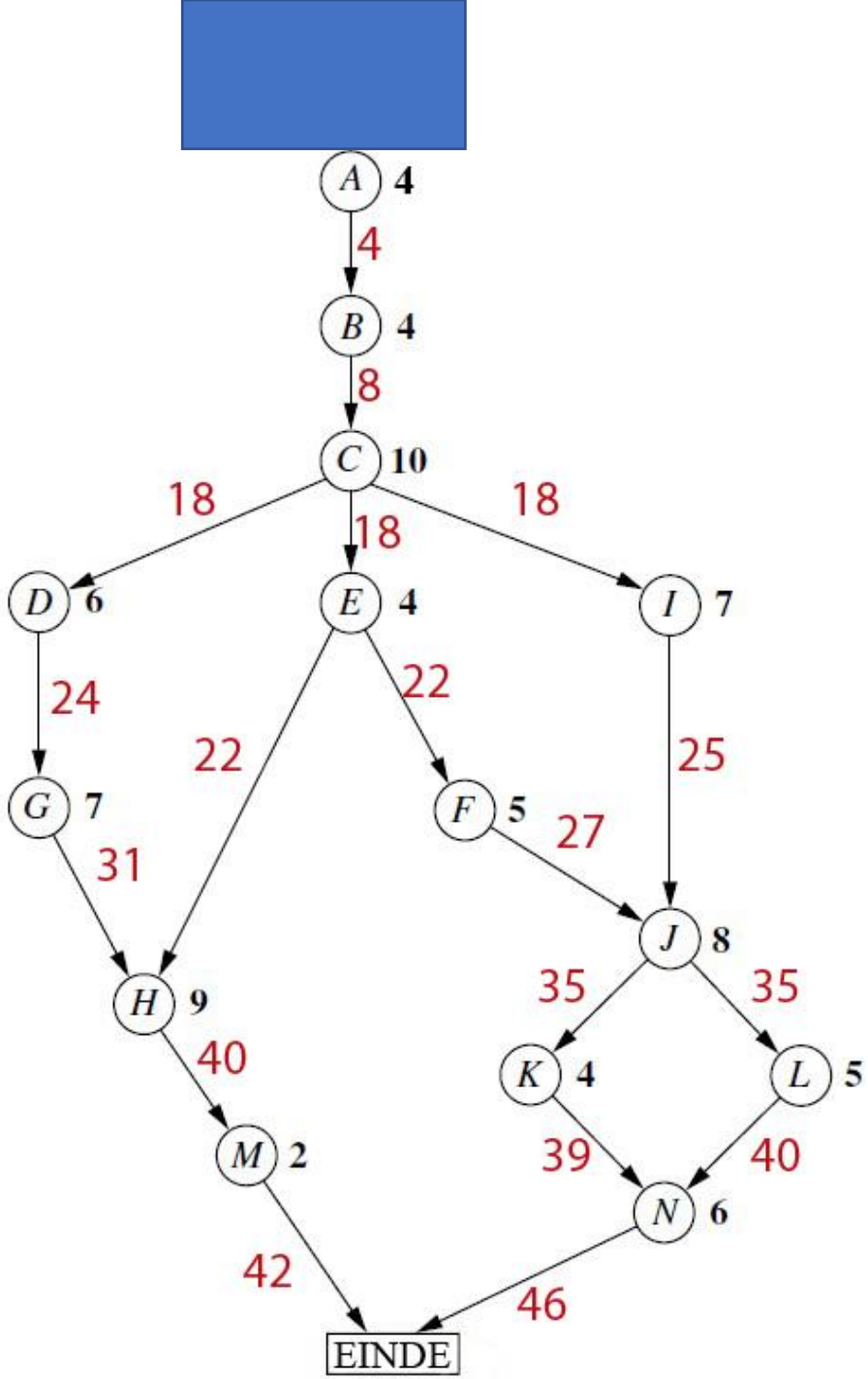

Activiteitenlijst van een bouwproject

Activiteit	Omschrijving	Onmiddellijke Voorgangers	Geschatte Duurtijd
A	Uitgraven	—	4 weken
B	De fundering leggen	A	4 weken
C	Basismuur opstellen	B	10 weken
D	Plaatsen van het dak	C	6 weken
E	Loodgieterij buiten	C	4 weken
F	Loodgieterij binnen	E	5 weken
G	Buitenmuur + isolatie	D	7 weken
H	Schilderwerken buiten	E, G	9 weken
I	Electriciteit	C	7 weken
J	Plamuren	F, I	8 weken
K	Vloeren	J	4 weken
L	Schilderwerken binnen	J	5 weken
M	Buitenafwerking	H	2 weken
N	Binnenafwerking	K, L	6 weken

A 4
4
B 4
8
C 10
18
18
18
D 6
E 4
I 7
24
22
22
25
G 7
F 5
27
31
J 8
H 9
35
35
40
K 4
L 5
M 2
39
40
N 6
42
46
EINDE

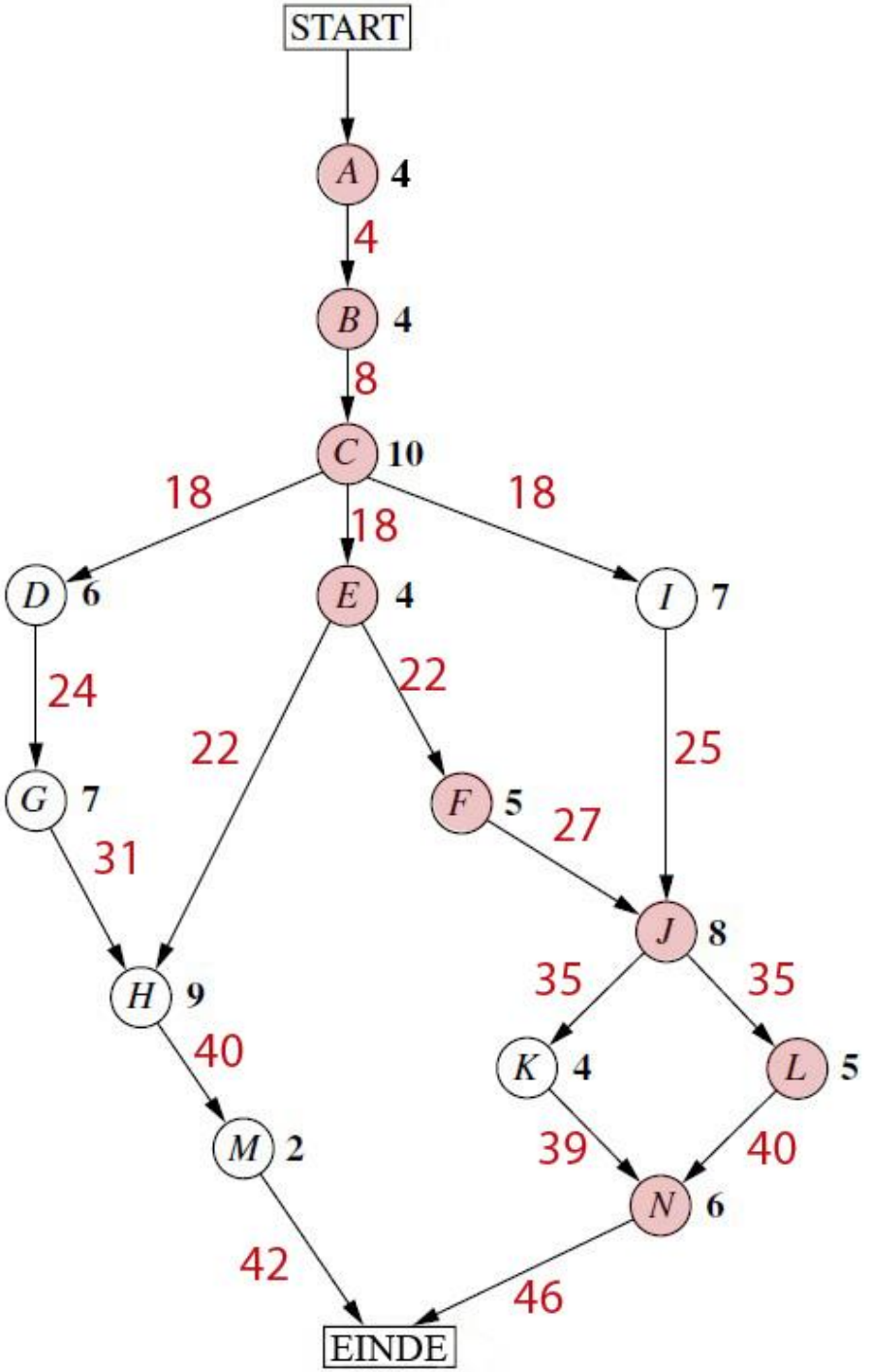

Activiteitenlijst van een bouwproject

Activiteit	Omschrijving	Onmiddellijke Voorgangers	Geschatte Duurtijd
A	Uitgraven	—	4 weken
B	De fundering leggen	A	4 weken
C	Basismuur opstellen	B	10 weken
D	Plaatsen van het dak	C	6 weken
E	Loodgieterij buiten	C	4 weken
F	Loodgieterij binnen	E	5 weken
G	Buitenmuur + isolatie	D	7 weken
H	Schilderwerken buiten	E, G	9 weken
I	Electriciteit	C	7 weken
J	Plamuren	F, I	8 weken
K	Vloeren	J	4 weken
L	Schilderwerken binnen	J	5 weken
M	Buitenafwerking	H	2 weken
N	Binnenafwerking	K, L	6 weken

Oefening baart kunst

Los de volgende oefening op

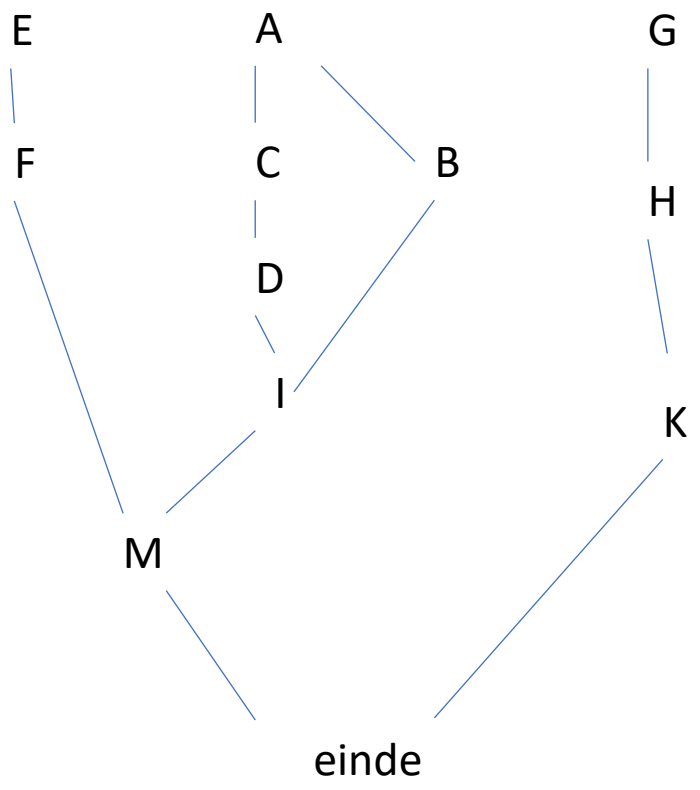

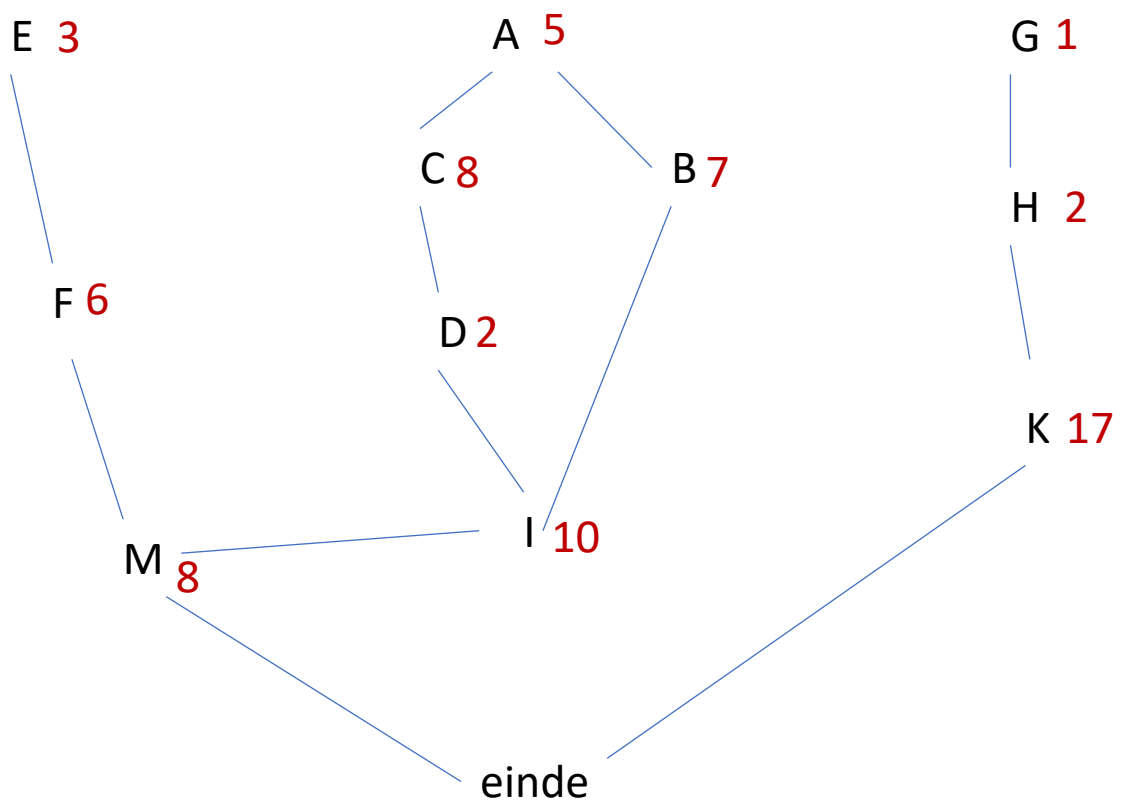

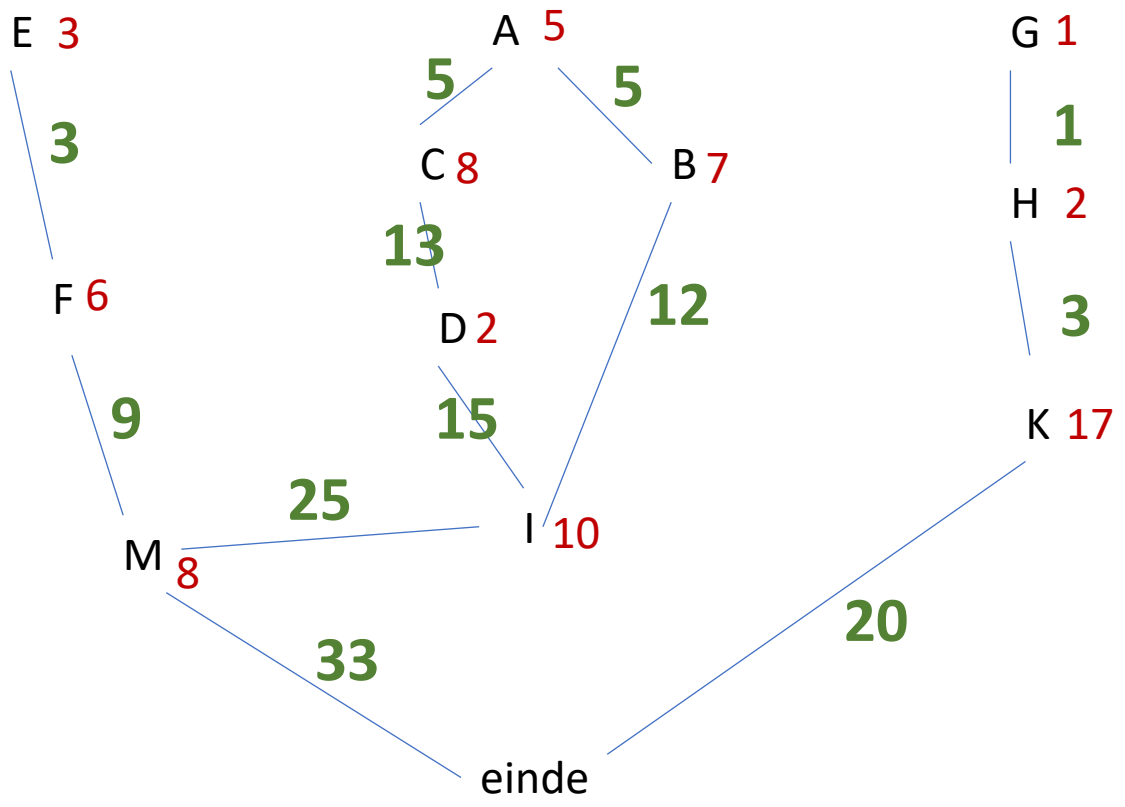

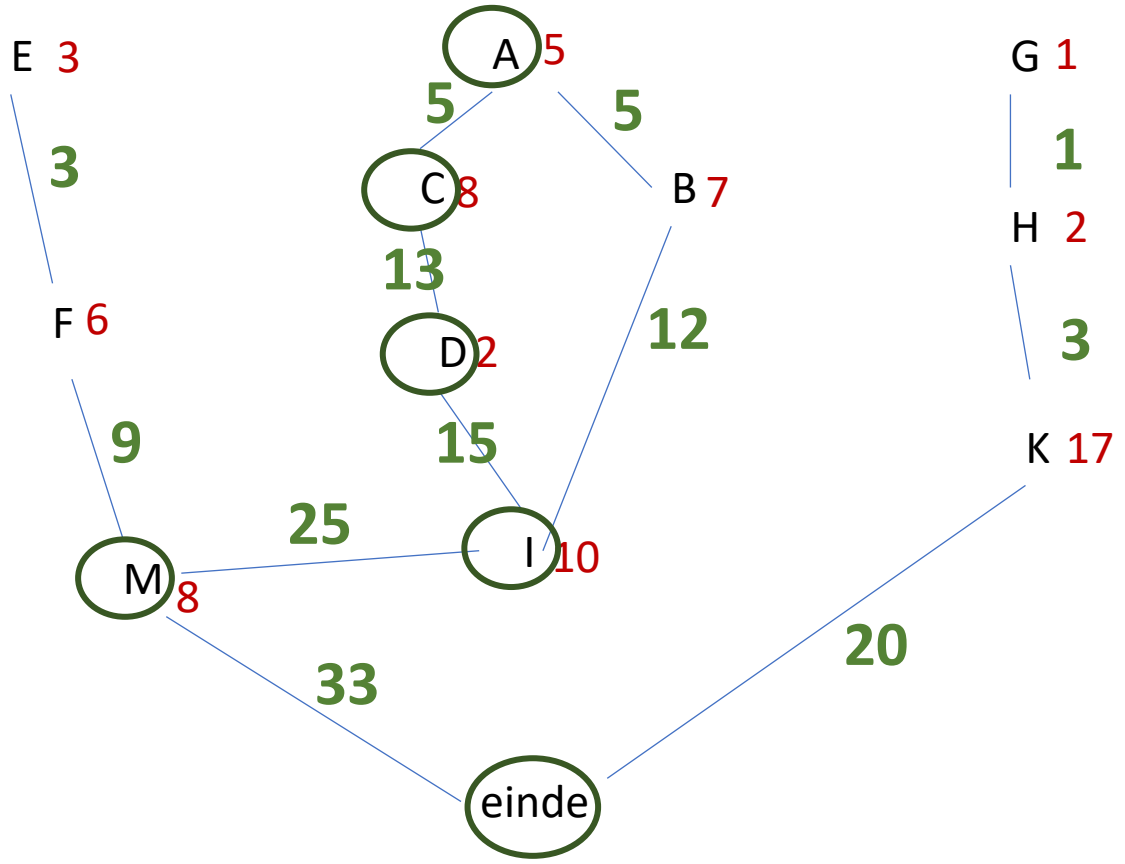

Activity	Immediate Predecessor	Activity Time
A	--	5
C	A	8
D	C	2
B	A	7
E	--	3
F	E	6
I	B,D	10
M	F,I	8
G	--	1
H	G	2
K	H	17

Activity	Immediate Predecessor	Activity Time
A	--	5
C	A	8
D	C	2
B	A	7
E	--	3
F	E	6
I	B,D	10
M	F,I	8
G	--	1
H	G	2
K	H	17

Activity	Immediate Predecessor	Activity Time
A	--	5
C	A	8
D	C	2
B	A	7
E	--	3
F	E	6
I	B,D	10
M	F,I	8
G	--	1
H	G	2
K	H	17

Activity	Immediate Predecessor	Activity Time
A	--	5
C	A	8
D	C	2
B	A	7
E	--	3
F	E	6
I	B,D	10
M	F,I	8
G	--	1
H	G	2
K	H	17

ten vroegst afgewerkt op 33 tijdseenheden

Oefening baart kunst

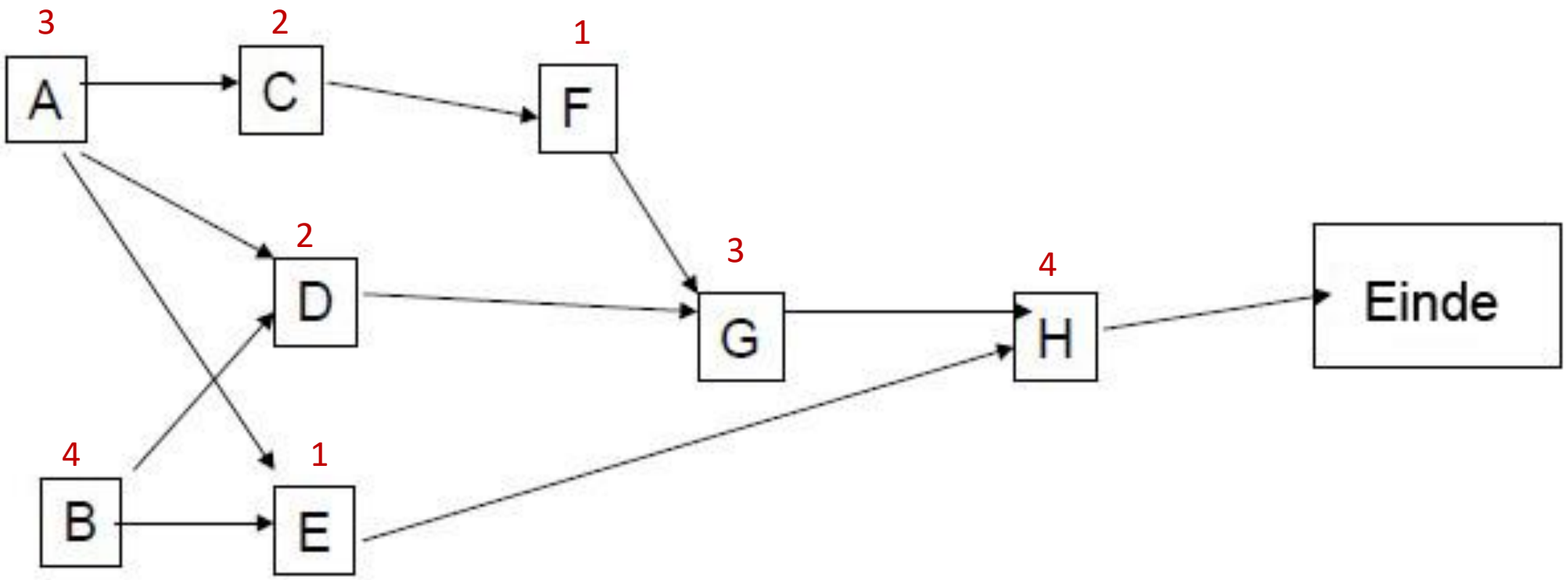

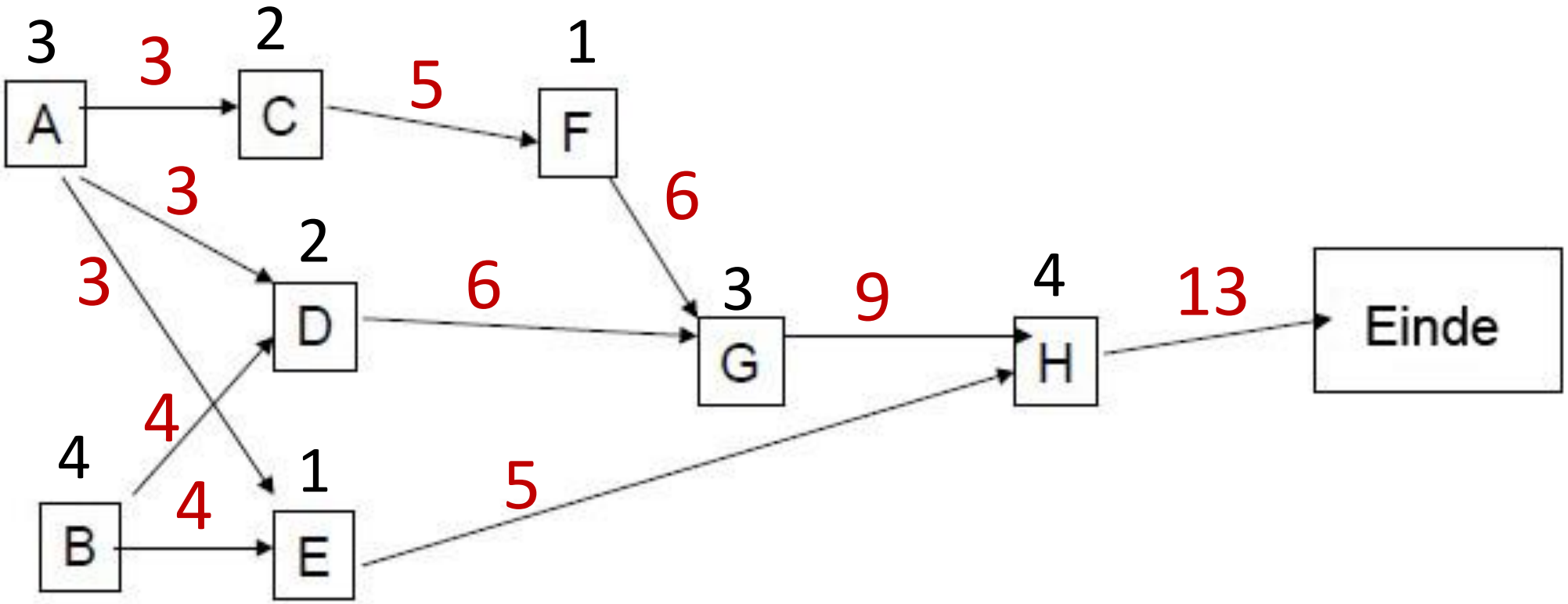

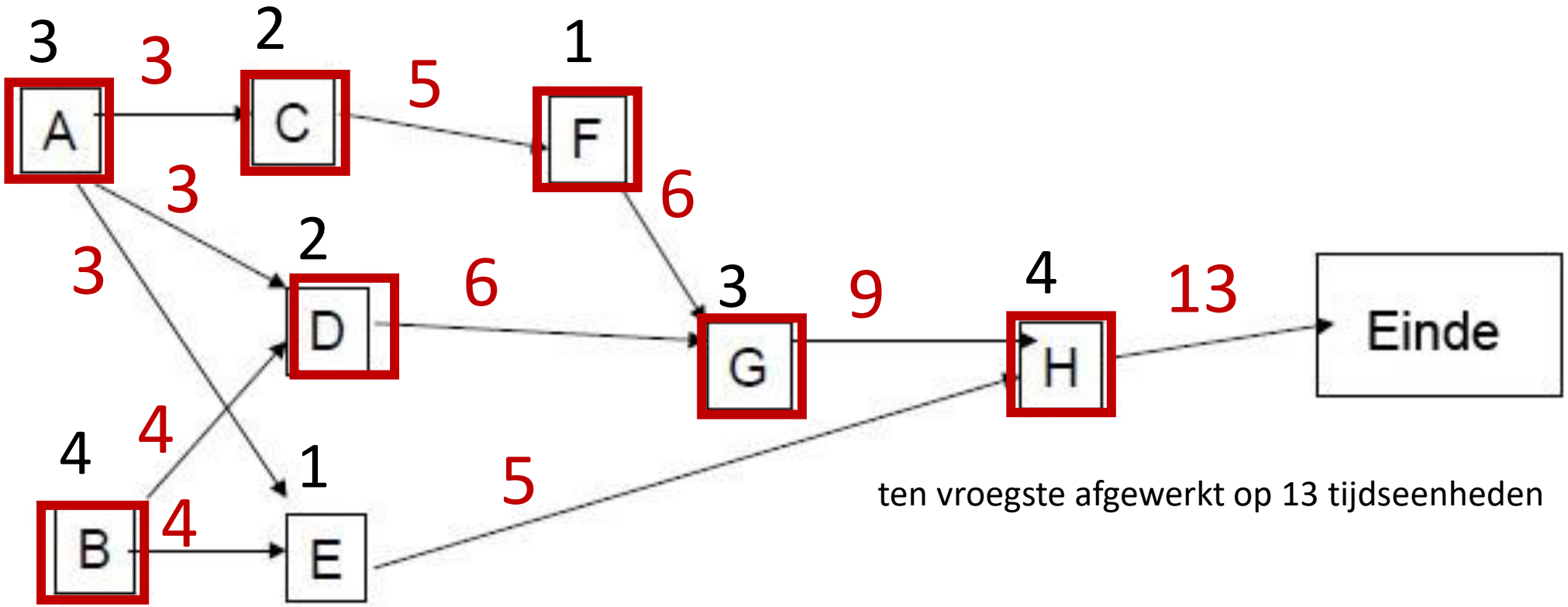

activiteit	A 3	B 4	C 2	D 2	E 1	F 1	G 3	H 4
onmiddellijke voorganger	---	---	A	A, B	A,B	C	D,F	E,G

activiteit	A 3	B 4	C 2	D 2	E 1	F 1	G 3	H 4
onmiddellijke voorganger	---	---	A	A, B	A,B	C	D,F	E,G

activiteit	A 3	B 4	C 2	D 2	E 1	F 1	G 3	H 4
onmiddellijke voorganger	---	---	A	A, B	A,B	C	D,F	E,G

ten vroegste afgewerkt op 13 tijdseenheden

= kritieke pad
in dit geval zijn het er twee

dus wanneer een van deze activiteten langer duurt dan verlengt de eindtijd